Completa Tu

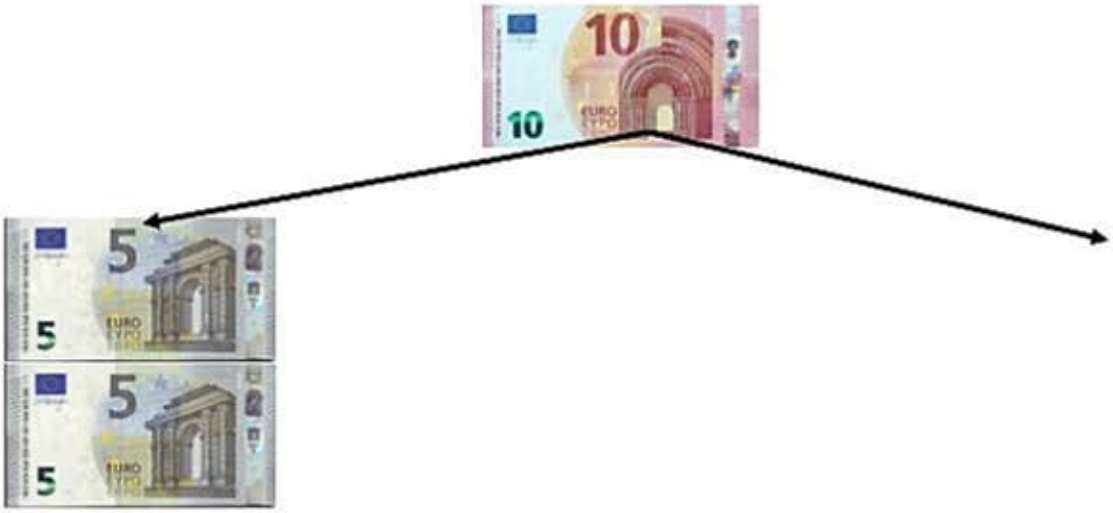

Una banconota da 10€ può essere cambiata con 2 banconote da 5€. Ecco come può essere cambiata una banconota da 5€:

- **Completa**:
  - Una moneta da 5€ può essere cambiata con _____
- **Rispondi**:
  - 5 monete da _____ valgono _____.
  - Con quante monete da 1€ può essere cambiata una banconota da 10€?

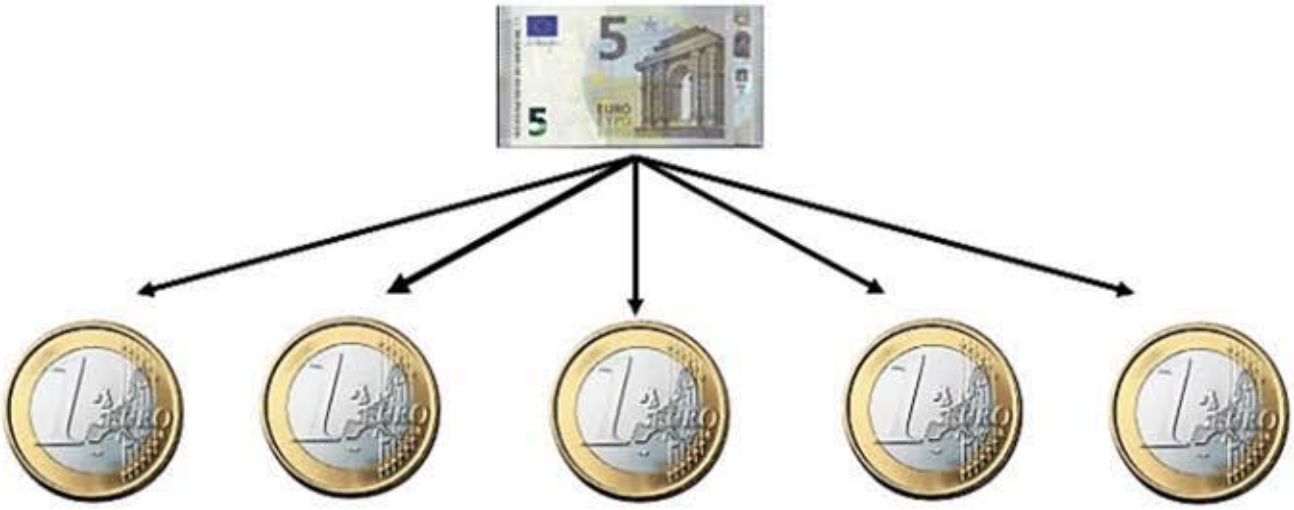

Con quante monete da 50 centesimi puoi cambiare una banconota da 5€?

- **Rispondi**:
  - Con quante monete da 50 centesimi puoi cambiare una banconota da 10€?
- **Completa**:
  - Una banconota da 5 € può essere cambiata con: .

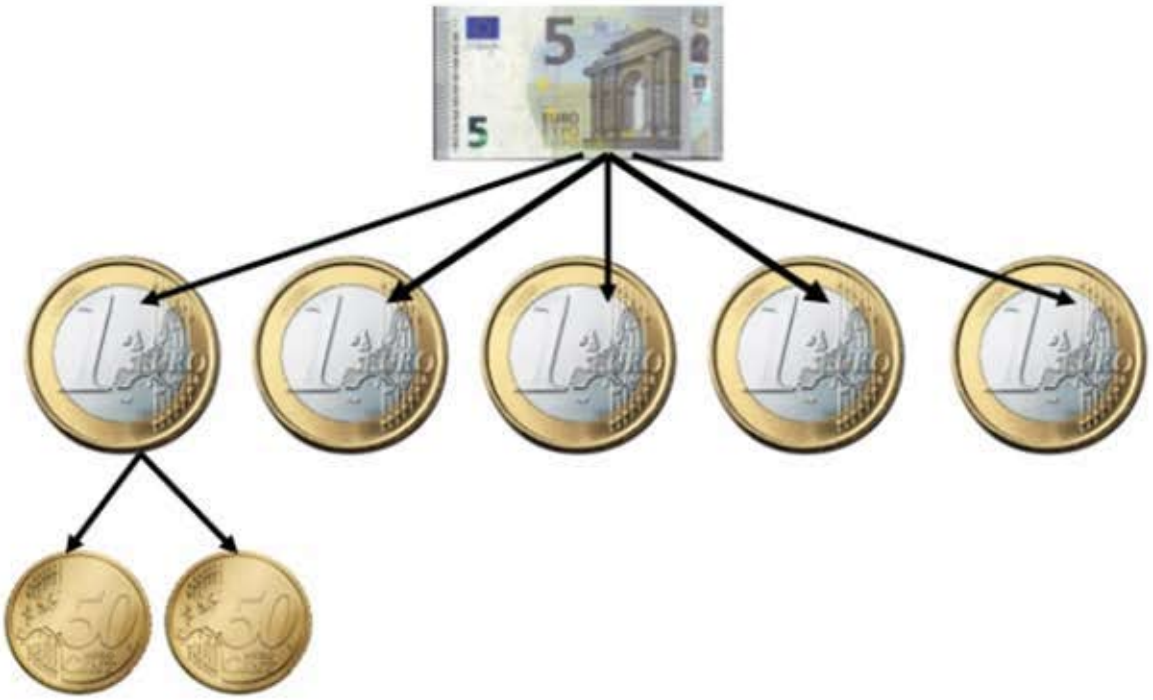

- **Rispondi**:
  - Come puoi cambiare una banconota da 10€ con monete da 50 centesimi? *Costruisci il seguente albero della banconota da 10€.*

Cambiamo Ancora

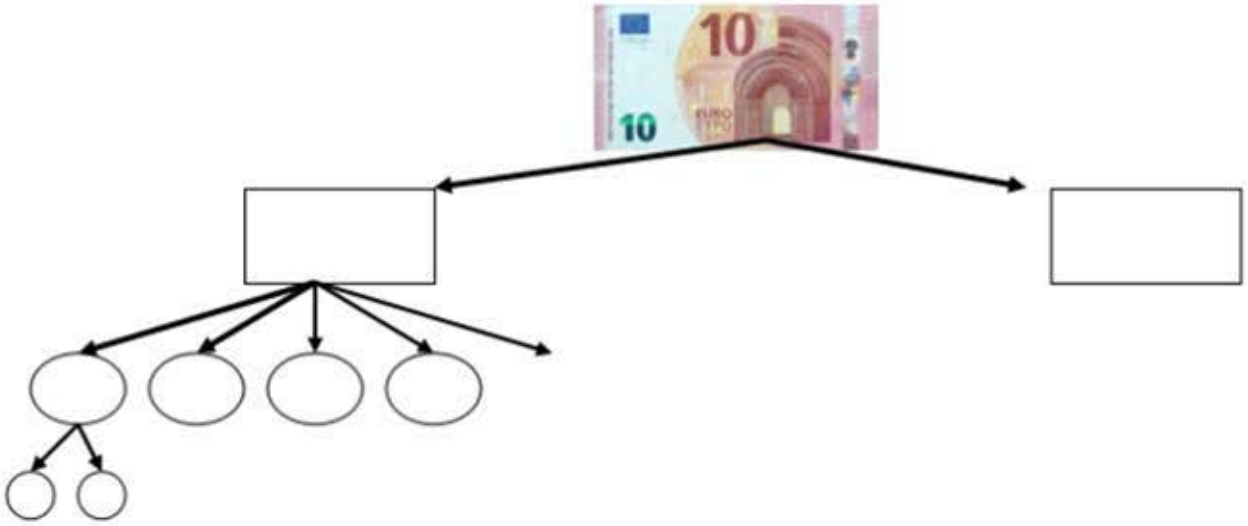

Scrivi nel cerchio vuoto il valore della moneta che completa il cambio:

Una banconota da 5 euro può essere cambiata con _____ monete da _____. E una moneta da _____.

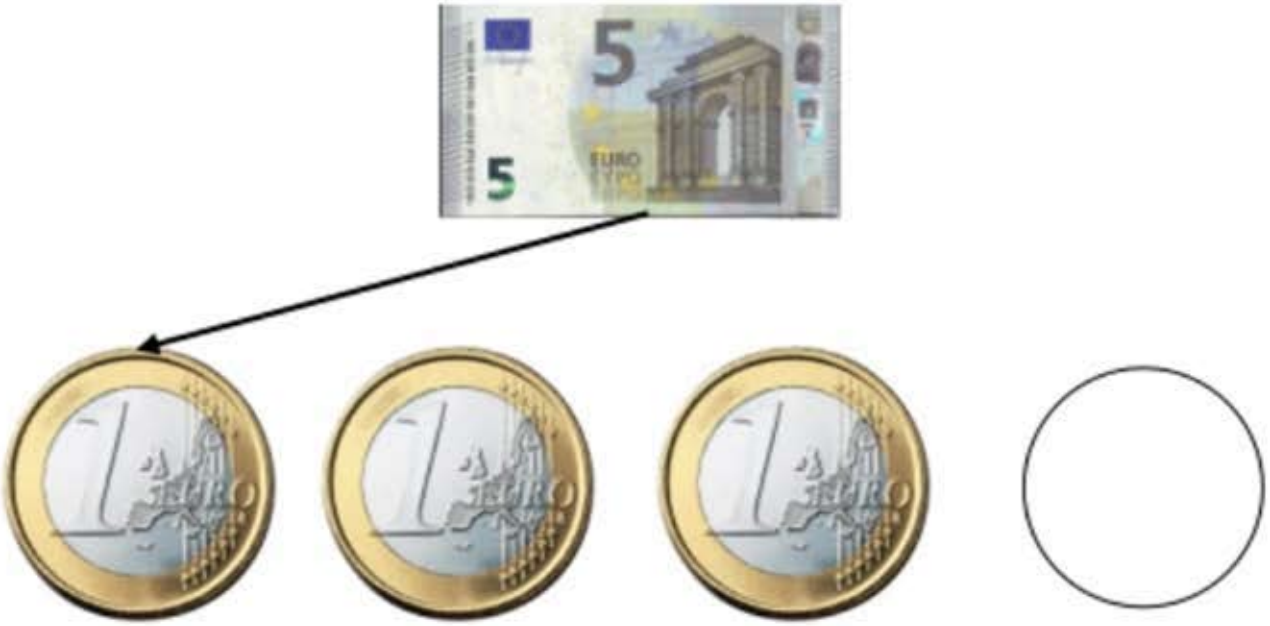

Scrivi il valore della moneta nel cerchio vuoto.

Cambia una Moneta da 10 Euro

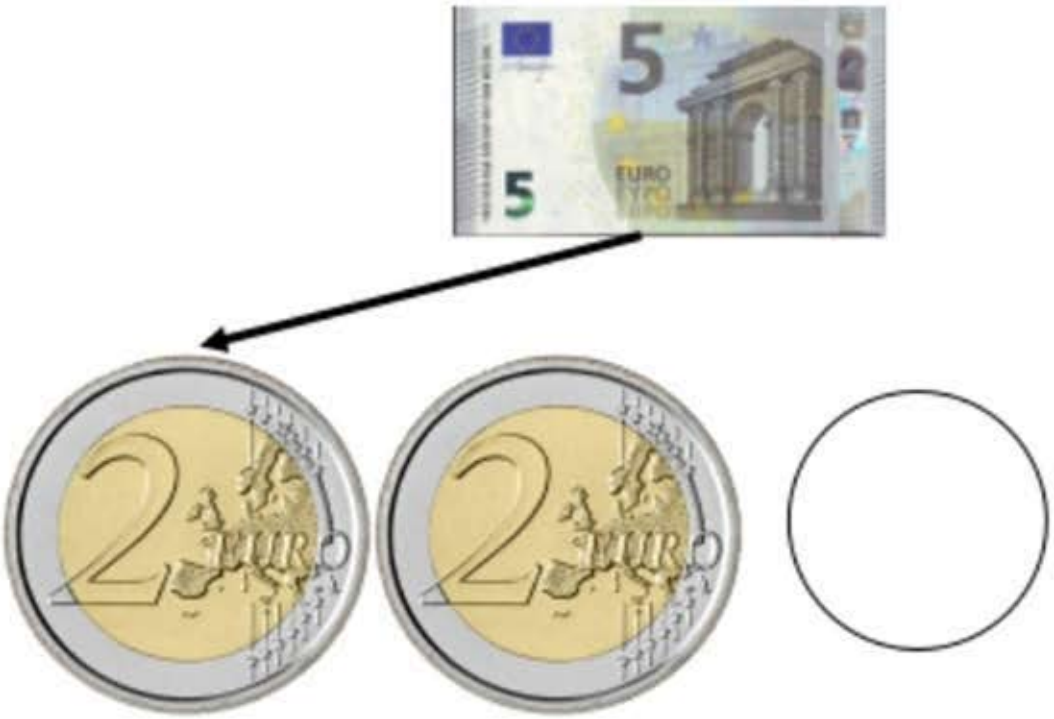

Completa il cambio costruendo l'albero della banconota da 10 euro. Riempi gli spazi vuoti:

Completa l'albero utilizzando **SOLO** le seguenti monete:

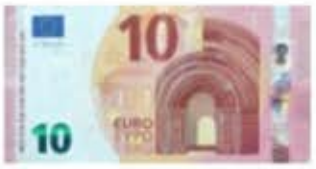

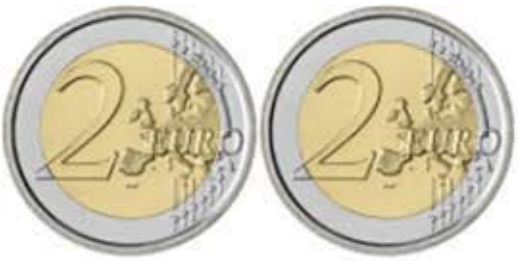

Completa il cambio

Scrivi in che modo hai cambiato una banconota da dieci euro: